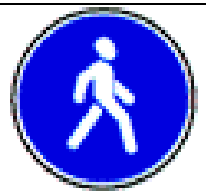 1	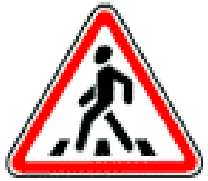 2	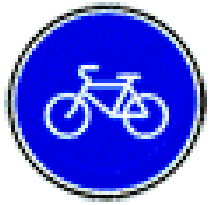 3	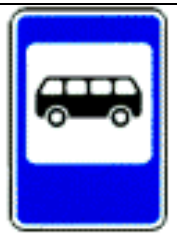 4	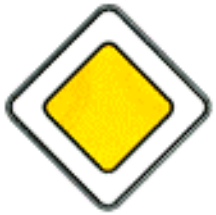 5
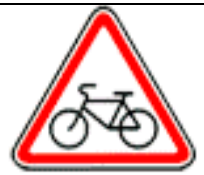 6	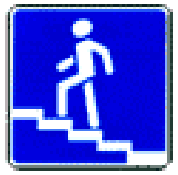 7	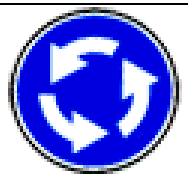 8	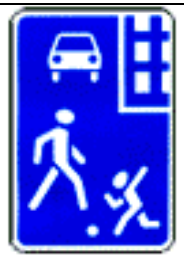 9	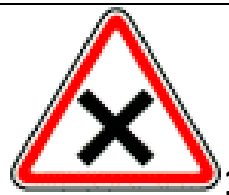 10
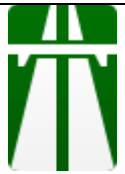 11	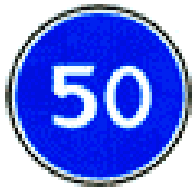 12	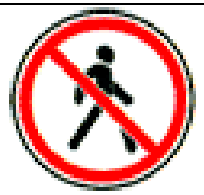 13	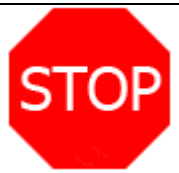 14	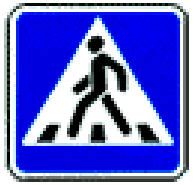 15
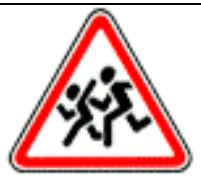 16	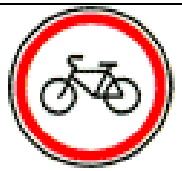 17	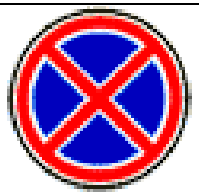 18	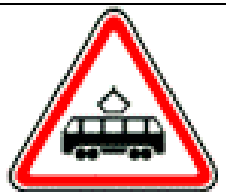 19	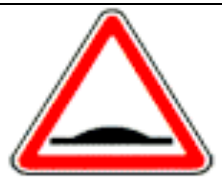 20

<u>Задание:</u> Из предложенных 20 дорожных знаков нужно выбрать знаки, принадлежащие к шести группам:

-предупреждающие
-знаки приоритета
-запрещающие
-предписывающие
-знаки особых предписаний
-информационные